À mon tour

1 Emma a 10 fleurs qu'elle partage équitablement dans 2 pots.

Au fur et à mesure, dessine les fleurs dans chaque pot.

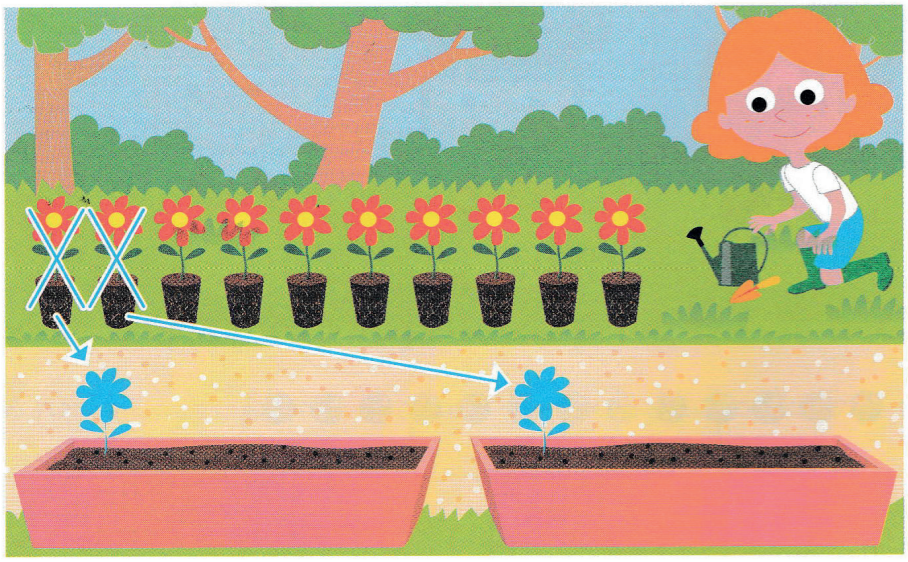

Barre les fleurs au fur et à mesure que tu les dessines dans les pots.

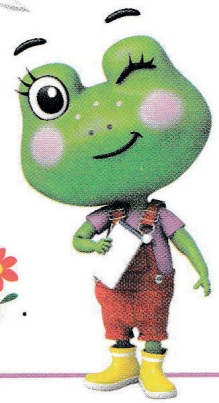

Complète. Chaque pot de fleurs a ....5.... fleurs.

2

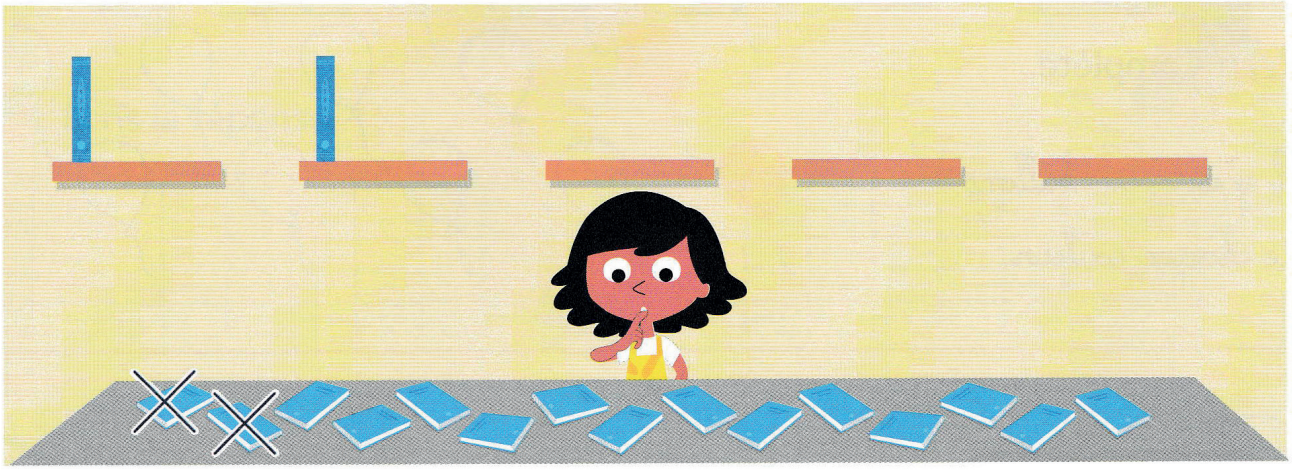

Daya partage équitablement 15 livres sur 5 étagères.

Au fur et à mesure, dessine les livres sur chaque étagère.

Complète. Il y a ....3.... livres sur chaque étagère.